- Продолжи ряды в заданном порядке.

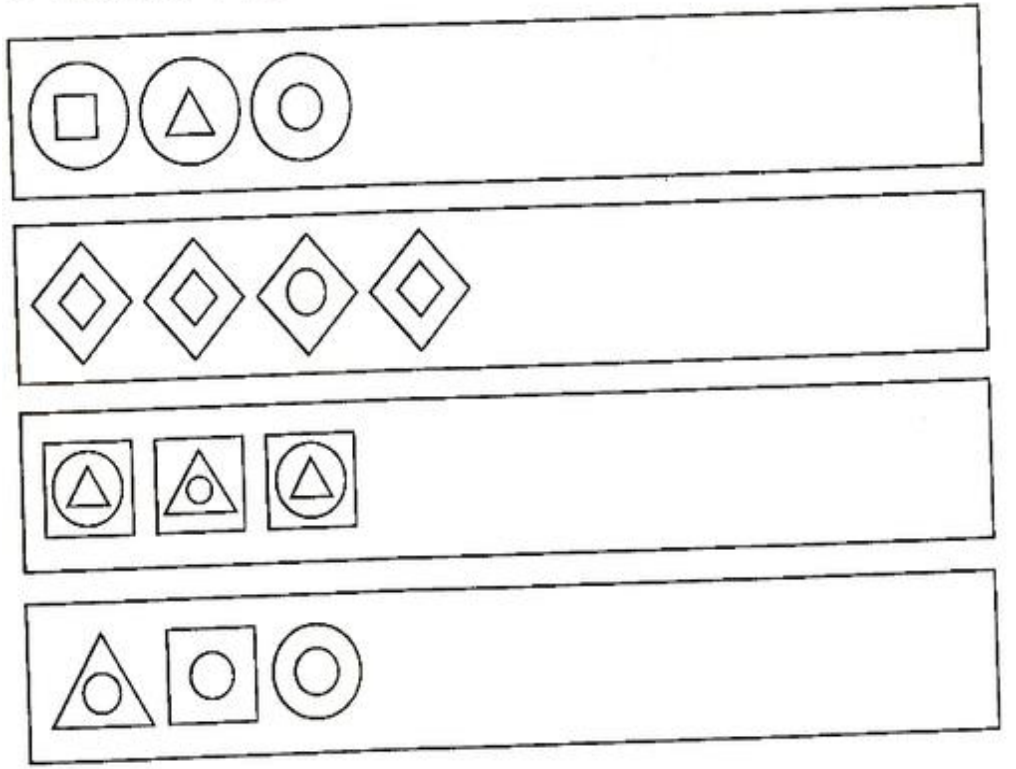

- Кто здесь лишний? Объясни, почему.

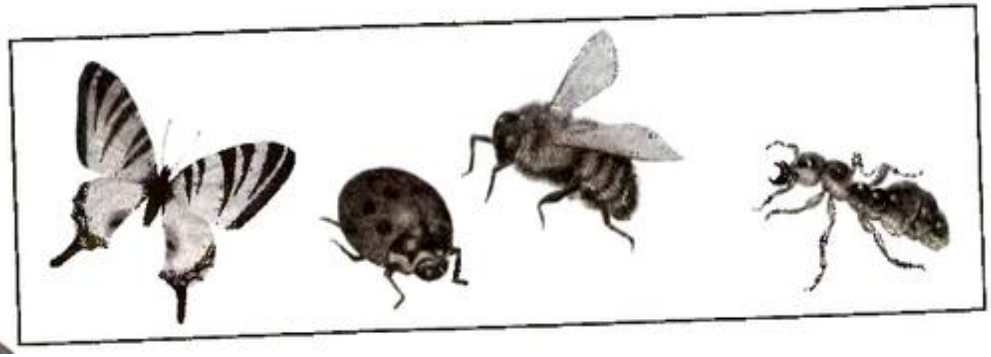

- Рассмотри картинку. Что перепутал художник?

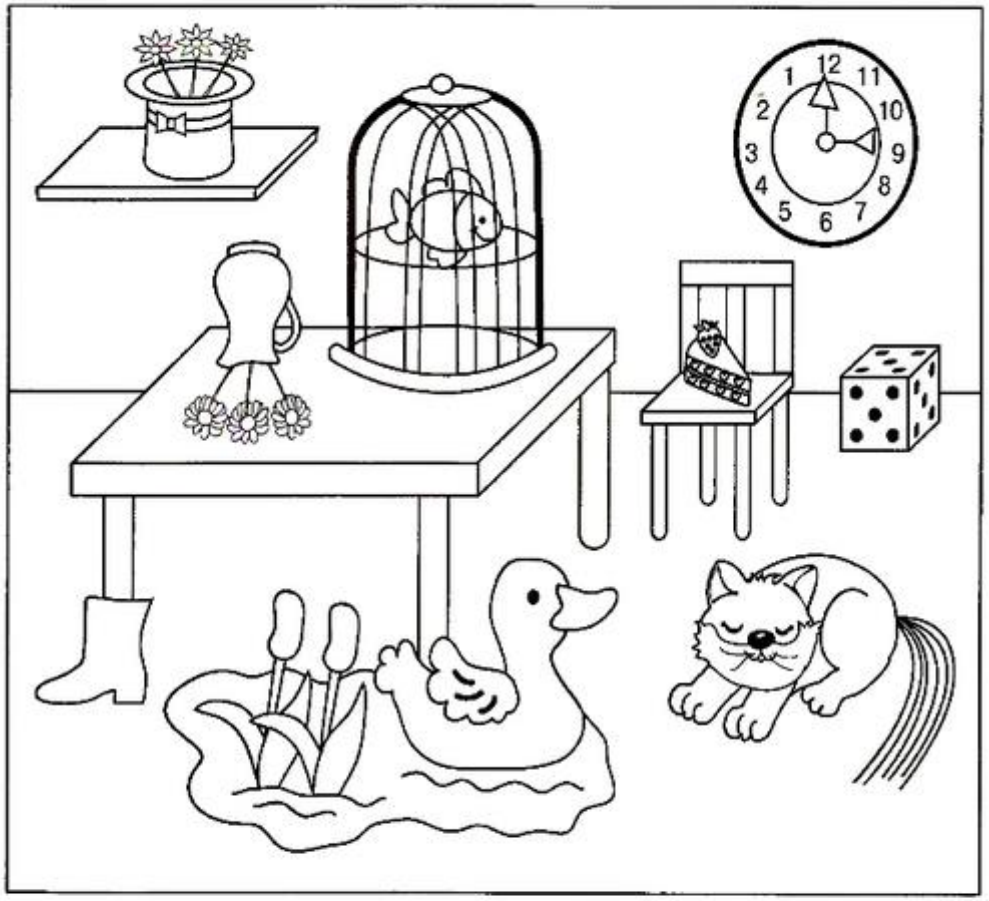

- Нарисуй точки, соблюдая заданную последовательность.

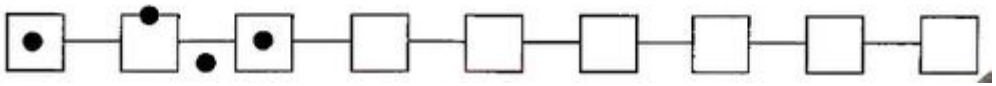

ЗАНЯТИЕ 22

- Соедини одинаковых бабочек в пары.

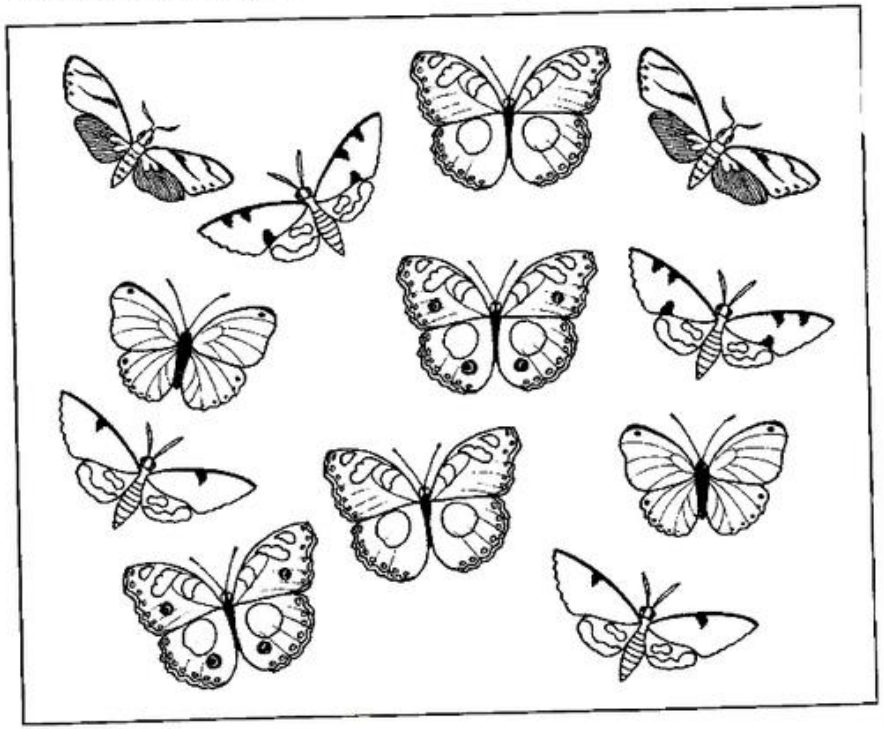

- Нарисуй на костяшках домино необходимое количество точек.

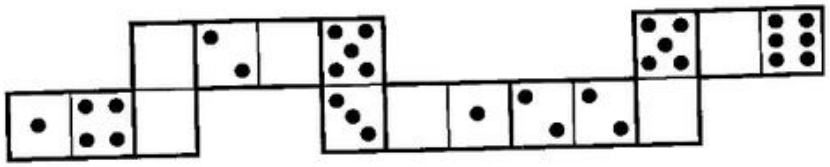

http://www.liveinternet.ru/users/maknika/

Маруся-дорогуся

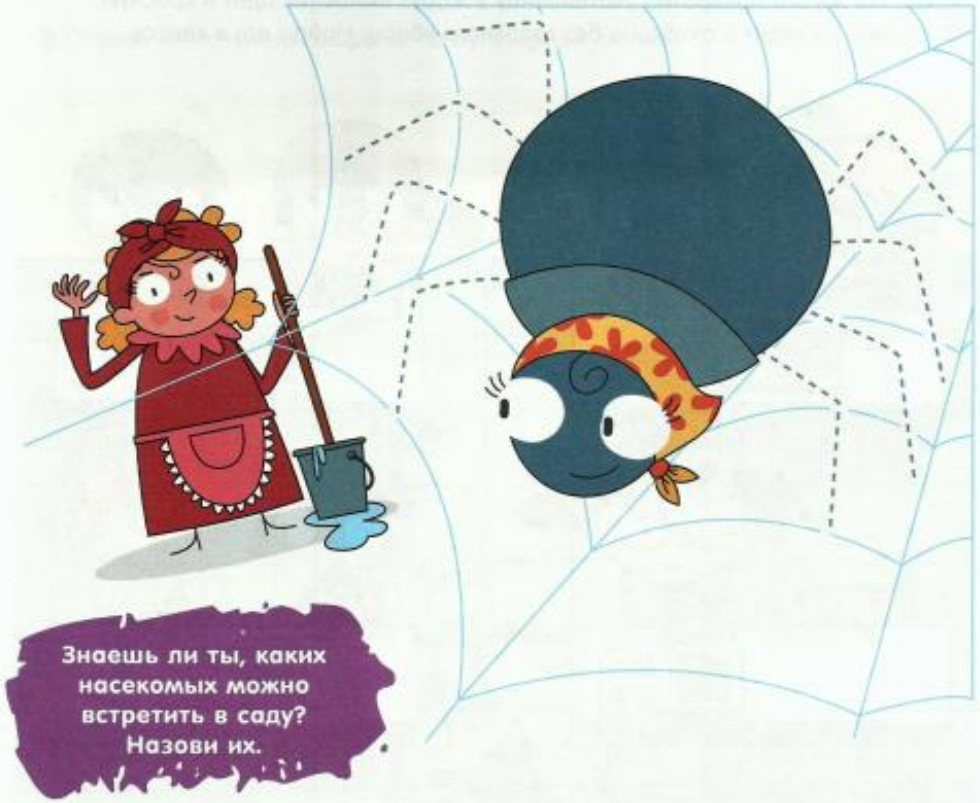

Делая уборку, мадам Сказкина часто встречает подругу — паучиху Марусю. Дорисуй Марусе лапки.

Знаешь ли ты, каких насекомых можно встретить в саду? Назови их.

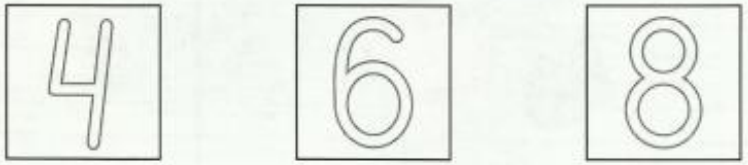

Посчитай, сколько лапок у паучихи Маруси. Раскрась правильный ответ.

ВНИМАНИЕ

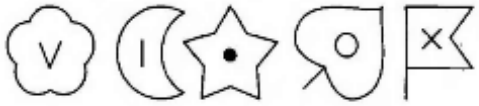

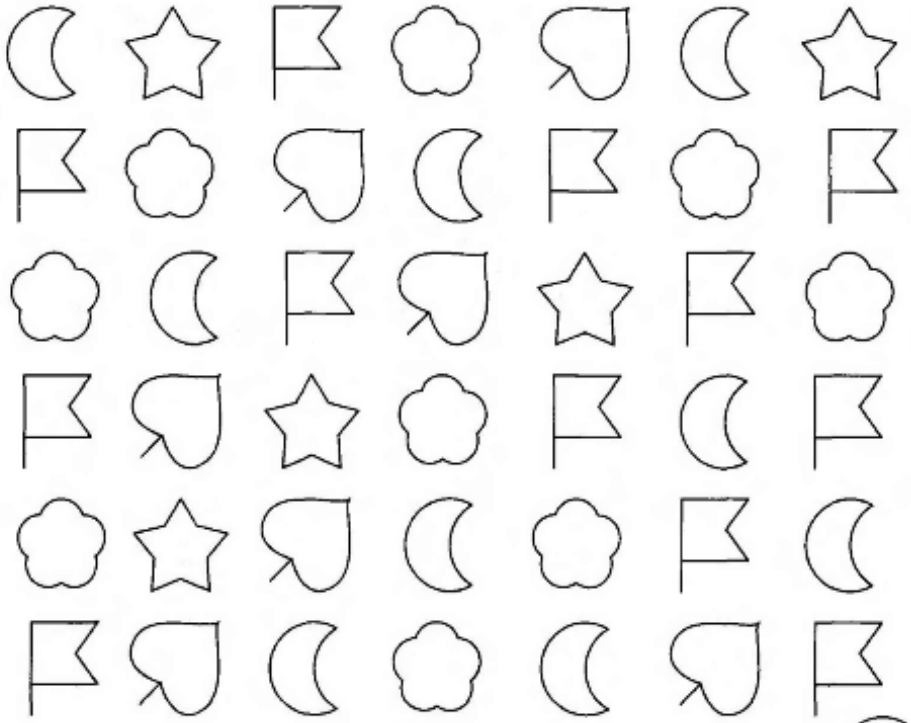

Расставь значки в фигурах по образцу.

МЫШЛЕНИЕ

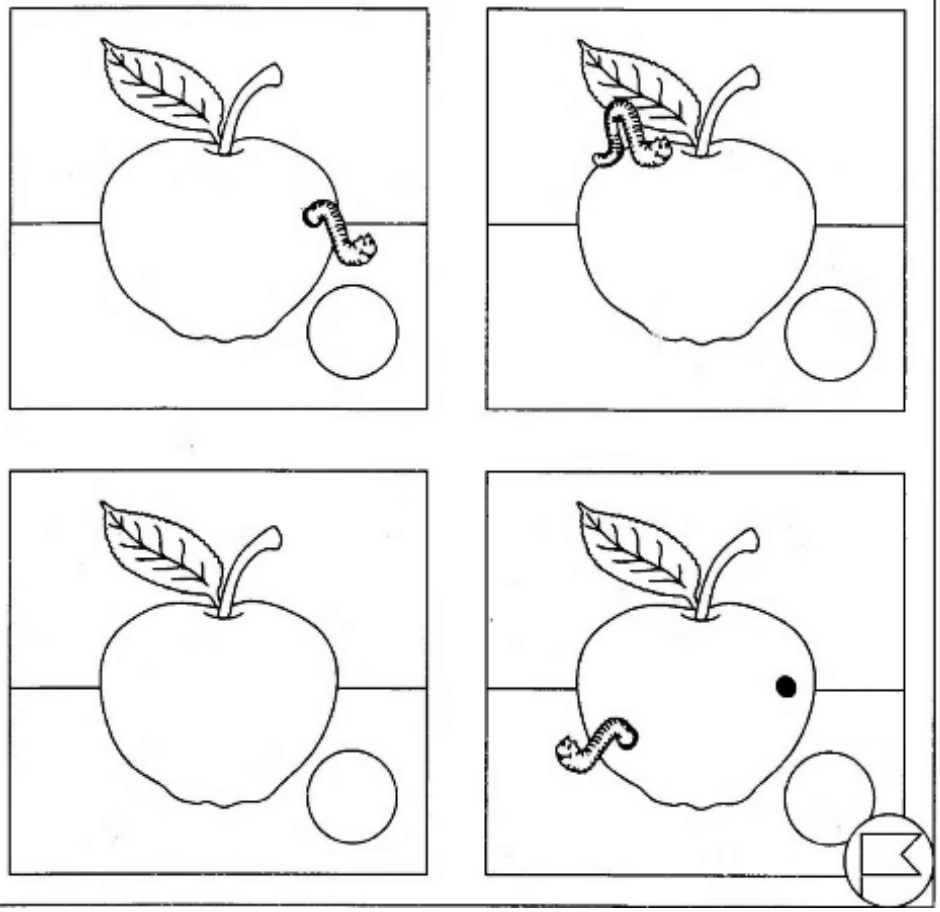

Расставь цифры на рисунках в том порядке, в котором рисунки должны идти друг за другом.

МАТЕМАТИКА

Реши задачи и запиши их решения.

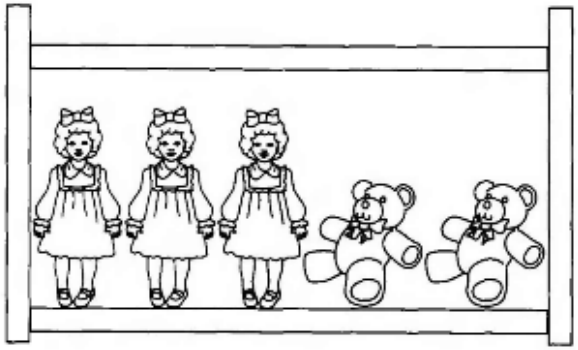

На полке стояли три куклы и два мишки. Сколько всего игрушек стояло на полке?

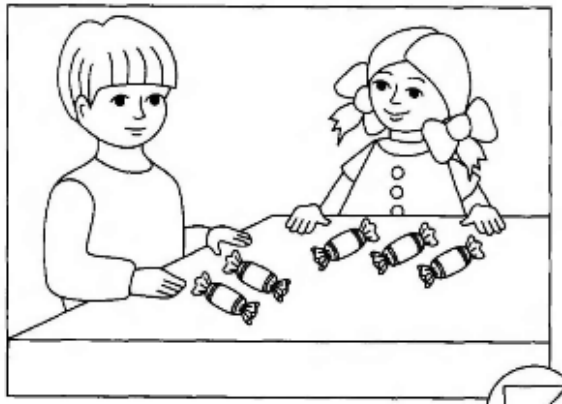

У Ани было пять конфет. Две она отдала Мише. Сколько конфет осталось у Ани?

РАЗВИТИЕ РЕЧИ

Обведи зелёной линией только диких животных. Назови их. Почему их так называют? Синей линией обведи домашних животных. Почему их так называют?

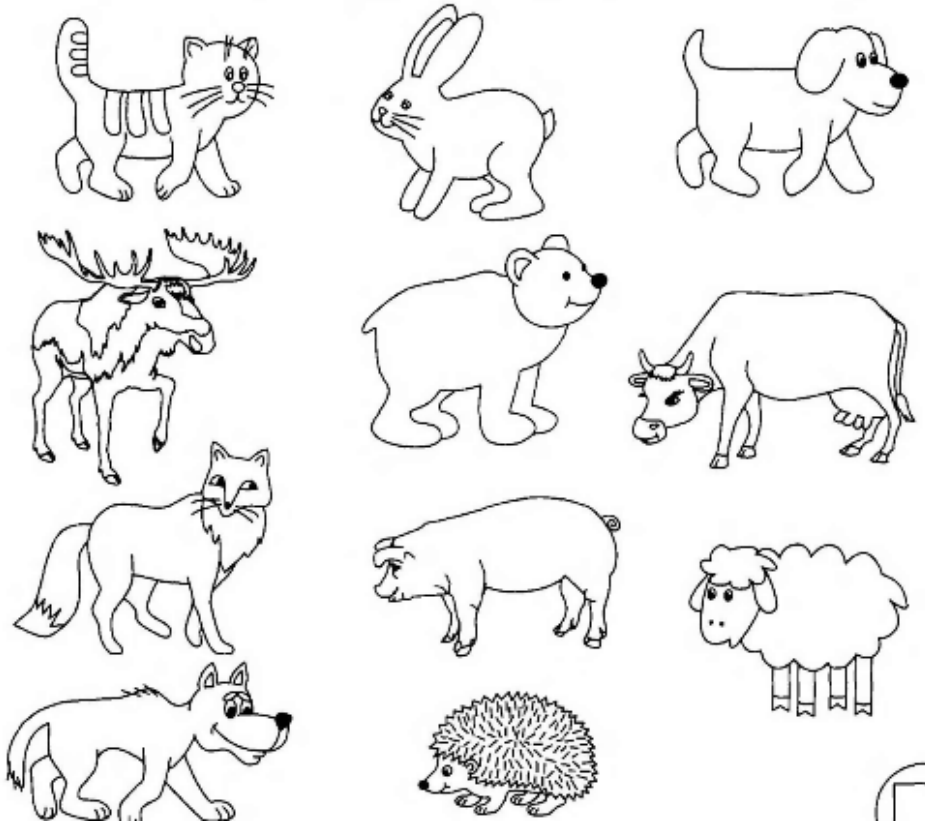

Кто чем питается? Покажи с помощью стрелок.

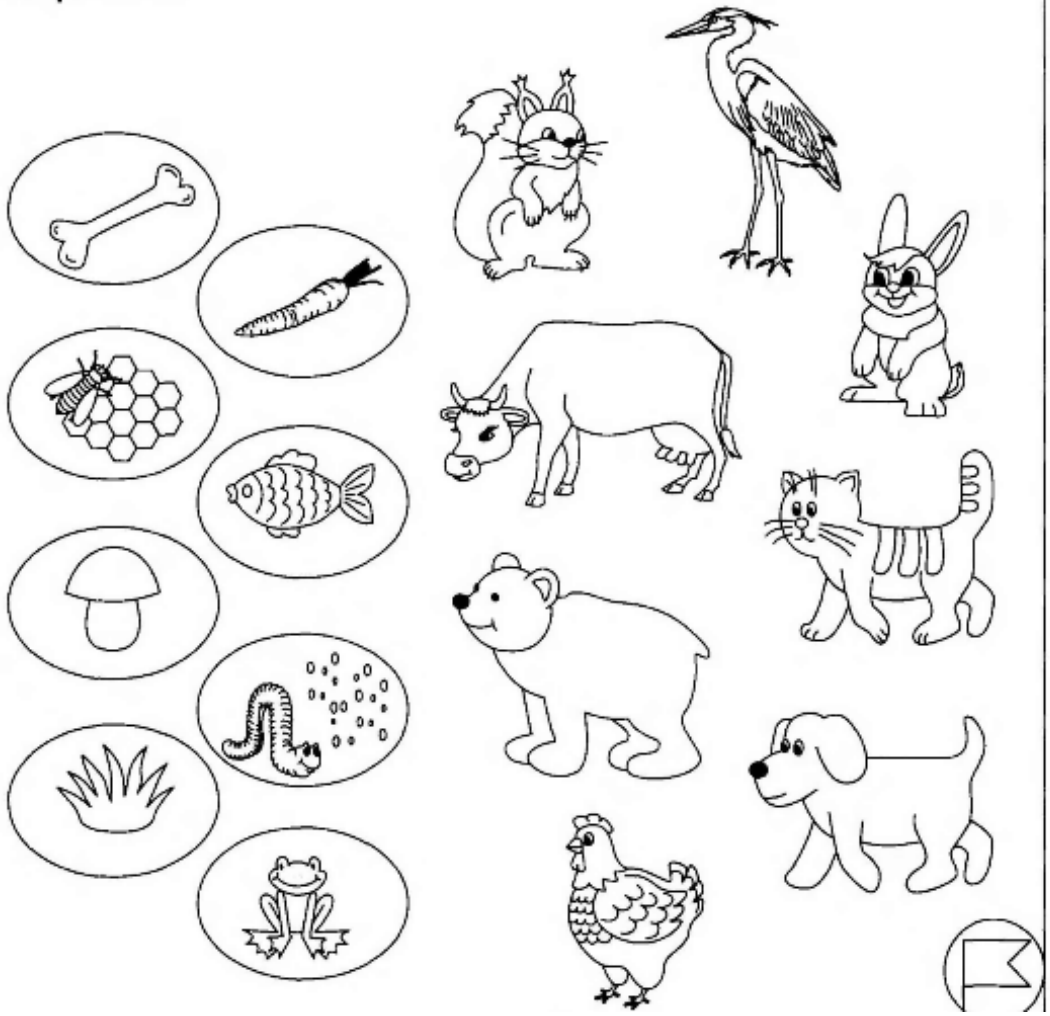

Разложи с помощью стрелок овощи и фрукты в соответствующие корзинки.

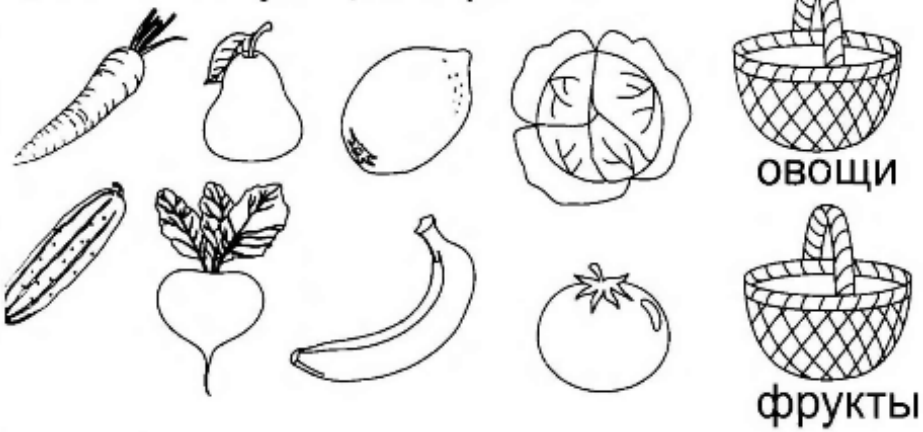

Что нужно для борща, а что для компота? Проведи стрелки.

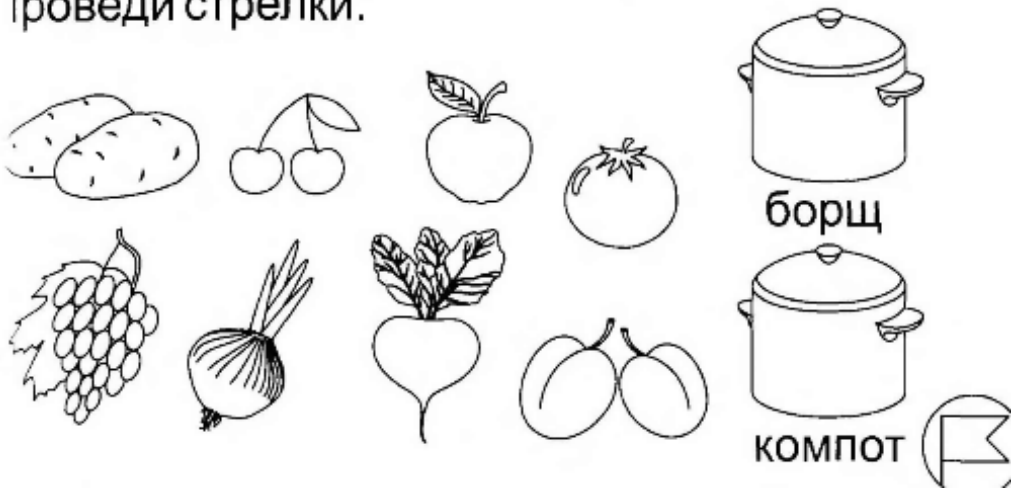